THÁNG – NĂM

LỊCH

Tháng 1 có 31 ngày.

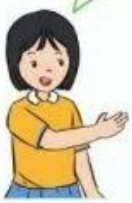

Ngày 1 tháng 5 là thứ Hai.

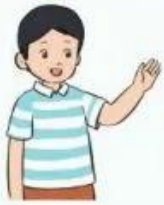

Tháng 6 có 30 ngày.

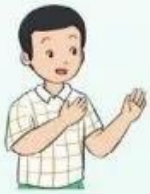

Tháng 1

Thứ Hai	Thứ Ba	Thứ Tư	Thứ Năm	Thứ Sáu	Thứ Bảy	Chủ nhật
						1
2	3	4	5	6	7	8
9	10	11	12	13	14	15
16	17	18	19	20	21	22
23	24	25	26	27	28	29
30	31					

Tháng 2

Thứ Hai	Thứ Ba	Thứ Tư	Thứ Năm	Thứ Sáu	Thứ Bảy	Chủ nhật
		1	2	3	4	5
6	7	8	9	10	11	12
13	14	15	16	17	18	19
20	21	22	23	24	25	26
27	28					

Tháng 5

Thứ Hai	Thứ Ba	Thứ Tư	Thứ Năm	Thứ Sáu	Thứ Bảy	Chủ nhật
1	2	3	4	5	6	7
8	9	10	11	12	13	14
15	16	17	18	19	20	21
22	23	24	25	26	27	28
29	30	31				

Tháng 6

Thứ Hai	Thứ Ba	Thứ Tư	Thứ Năm	Thứ Sáu	Thứ Bảy	Chủ nhật
			1	2	3	4
5	6	7	8	9	10	11
12	13	14	15	16	17	18
19	20	21	22	23	24	25
26	27	28	29	30		

Tháng 9

Thứ Hai	Thứ Ba	Thứ Tư	Thứ Năm	Thứ Sáu	Thứ Bảy	Chủ nhật
				1	2	3
4	5	6	7	8	9	10
11	12	13	14	15	16	17
18	19	20	21	22	23	24
25	26	27	28	29	30	

Tháng 10

Thứ Hai	Thứ Ba	Thứ Tư	Thứ Năm	Thứ Sáu	Thứ Bảy	Chủ nhật
						1
2	3	4	5	6	7	8
9	10	11	12	13	14	15
16	17	18	19	20	21	22
23	24	25	26	27	28	29
30	31					

Một năm có 12 tháng là: tháng Một, tháng Hai, tháng Ba, tháng Tư, tháng Năm, tháng Sáu, tháng Bảy, tháng Tám, tháng Chín, tháng Mười, tháng Mười một, tháng Mười hai.

Đọc sách tại hoc10.vn

2023

Tháng 3						
Thứ Hai	Thứ Ba	Thứ Tư	Thứ Năm	Thứ Sáu	Thứ Bảy	Chủ nhật
		1	2	3	4	5
6	7	8	9	10	11	12
13	14	15	16	17	18	19
20	21	22	23	24	25	26
27	28	29	30	31		

Tháng 4						
Thứ Hai	Thứ Ba	Thứ Tư	Thứ Năm	Thứ Sáu	Thứ Bảy	Chủ nhật
					1	2
3	4	5	6	7	8	9
10	11	12	13	14	15	16
17	18	19	20	21	22	23
24	25	26	27	28	29	30

Tháng 7						
Thứ Hai	Thứ Ba	Thứ Tư	Thứ Năm	Thứ Sáu	Thứ Bảy	Chủ nhật
					1	2
3	4	5	6	7	8	9
10	11	12	13	14	15	16
17	18	19	20	21	22	23
24	25	26	27	28	29	30
31						

Tháng 8						
Thứ Hai	Thứ Ba	Thứ Tư	Thứ Năm	Thứ Sáu	Thứ Bảy	Chủ nhật
	1	2	3	4	5	6
7	8	9	10	11	12	13
14	15	16	17	18	19	20
21	22	23	24	25	26	27
28	29	30	31			

Tháng 11						
Thứ Hai	Thứ Ba	Thứ Tư	Thứ Năm	Thứ Sáu	Thứ Bảy	Chủ nhật
		1	2	3	4	5
6	7	8	9	10	11	12
13	14	15	16	17	18	19
20	21	22	23	24	25	26
27	28	29	30			

Tháng 12						
Thứ Hai	Thứ Ba	Thứ Tư	Thứ Năm	Thứ Sáu	Thứ Bảy	Chủ nhật
				1	2	3
4	5	6	7	8	9	10
11	12	13	14	15	16	17
18	19	20	21	22	23	24
25	26	27	28	29	30	31

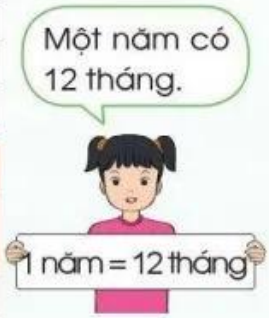

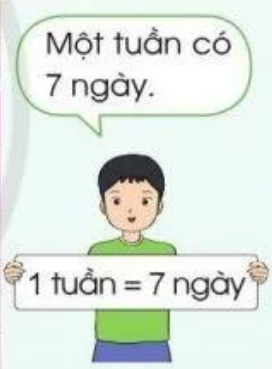

Số ngày trong từng tháng là:

Tháng 1 31 ngày	Tháng 2 28 hoặc 29 ngày	Tháng 3 31 ngày	Tháng 4 30 ngày
Tháng 5 31 ngày	Tháng 6 30 ngày	Tháng 7 31 ngày	Tháng 8 31 ngày
Tháng 9 30 ngày	Tháng 10 31 ngày	Tháng 11 30 ngày	Tháng 12 31 ngày

Đọc sách tại hoc10.vn

1 Trả lời các câu hỏi:

a) Bây giờ đang là tháng mấy? Tháng này có bao nhiêu ngày?

b) Những tháng nào trong năm có 30 ngày?

c) Những tháng nào trong năm có 31 ngày?

2 Xem hai tờ lịch sau và trả lời các câu hỏi:

Tháng 11						
Thứ Hai	Thứ Ba	Thứ Tư	Thứ Năm	Thứ Sáu	Thứ Bảy	Chủ nhật
		1	2	3	4	5
6	7	8	9	10	11	12
13	14	15	16	17	18	19
20	21	22	23	24	25	26
27	28	29	30			

Tháng 12						
Thứ Hai	Thứ Ba	Thứ Tư	Thứ Năm	Thứ Sáu	Thứ Bảy	Chủ nhật
				1	2	3
4	5	6	7	8	9	10
11	12	13	14	15	16	17
18	19	20	21	22	23	24
25	26	27	28	29	30	31

a) Tháng 11 có bao nhiêu ngày? Tháng 12 có bao nhiêu ngày?

b) Ngày 20 tháng 11 là thứ mấy?

c) Ngày cuối cùng của tháng 12 là thứ mấy?

d) Các ngày Chủ nhật của tháng 12 là những ngày nào?

3

a) Một triển lãm tranh diễn ra từ ngày 25 tháng 8 đến hết ngày 30 tháng 8. Hỏi triển lãm đó diễn ra trong bao nhiêu ngày?

b) Hội chợ Xuân diễn ra trong một tuần bắt đầu từ ngày 9 tháng 1. Hỏi hội chợ đó kết thúc vào ngày nào?

4 Thực hành: Xác định số ngày trong mỗi tháng.

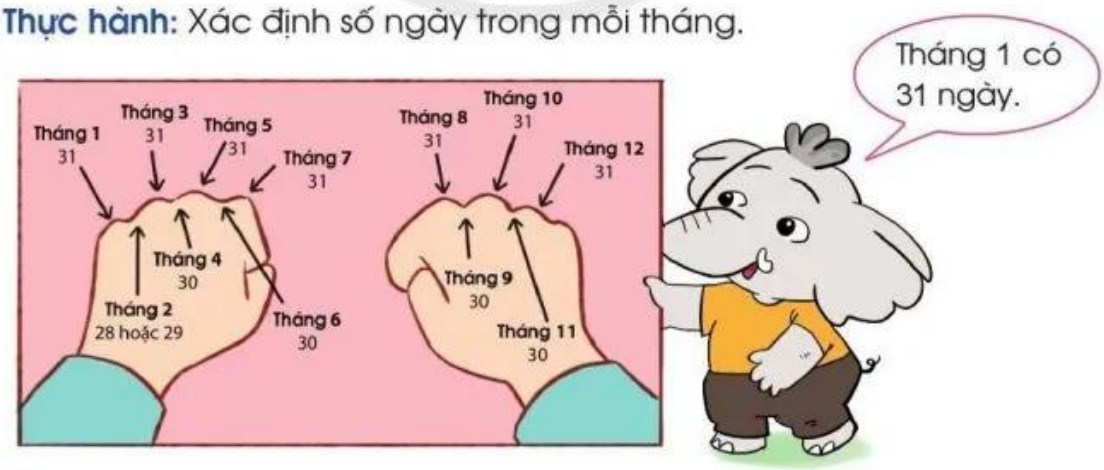

Đọc sách tai hoc10.vn

EM ÔN LẠI NHỮNG GÌ ĐÃ HỌC

1

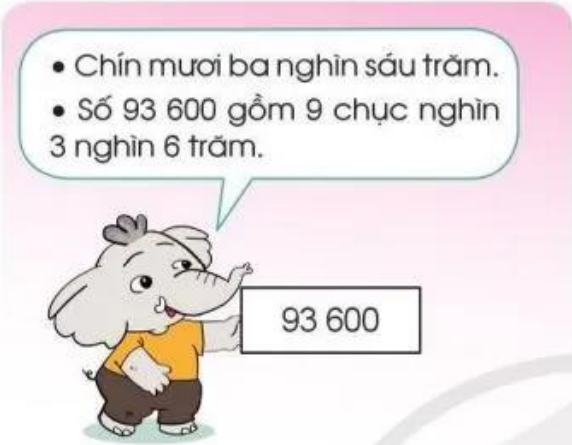

a) Đọc mỗi số sau (theo mẫu):

96 821	95 070
95 031	92 643

b) Trong các số ở câu a, số nào bé nhất, số nào lớn nhất?

2 Số ?

a) ? 87 527 ? 87 529 87 530 ?

b) 23 460 23 465 ? ? 23 480 ?

3 Làm tròn giá bán mỗi quyển sách sau đến hàng nghìn:

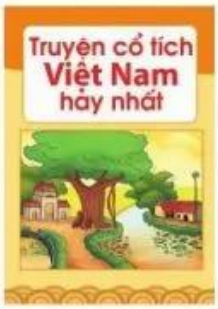

54 200 đồng

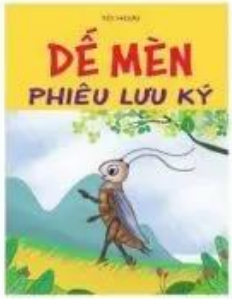

47 800 đồng

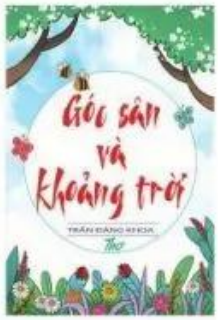

26 250 đồng

Đọc sách tại hoc10.vn