Bài 67 Bề mặt lục địa

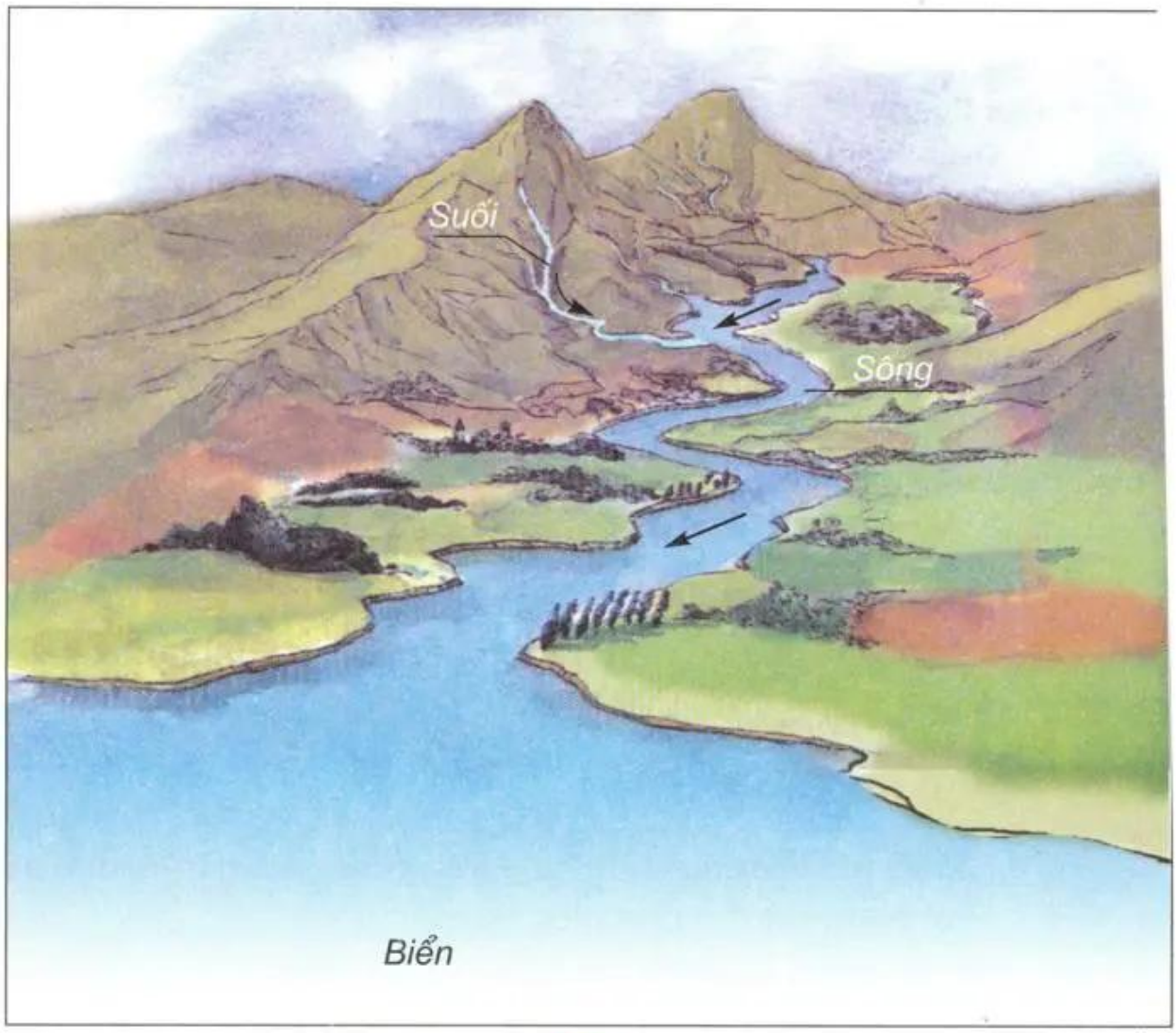

- Chỉ trên hình chỗ nào mặt đất nhô cao, chỗ nào bằng phẳng, chỗ nào có nước.
- Nước suối, nước sông thường chảy đi đâu ?

1

Trong các hình sau, hình nào thể hiện : suối, sông, hồ ?

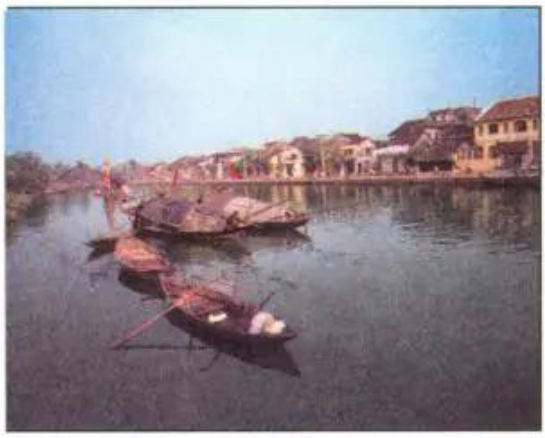

2

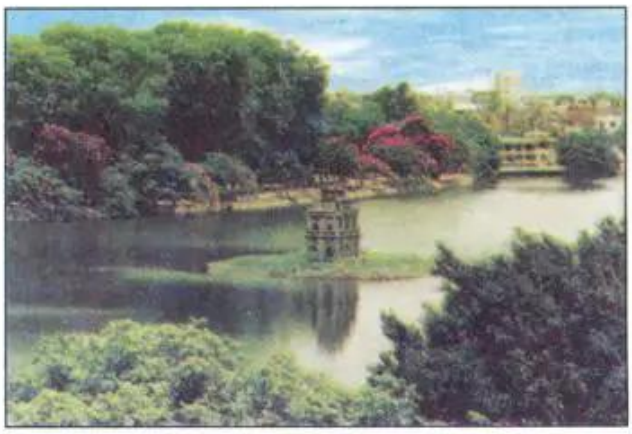

3

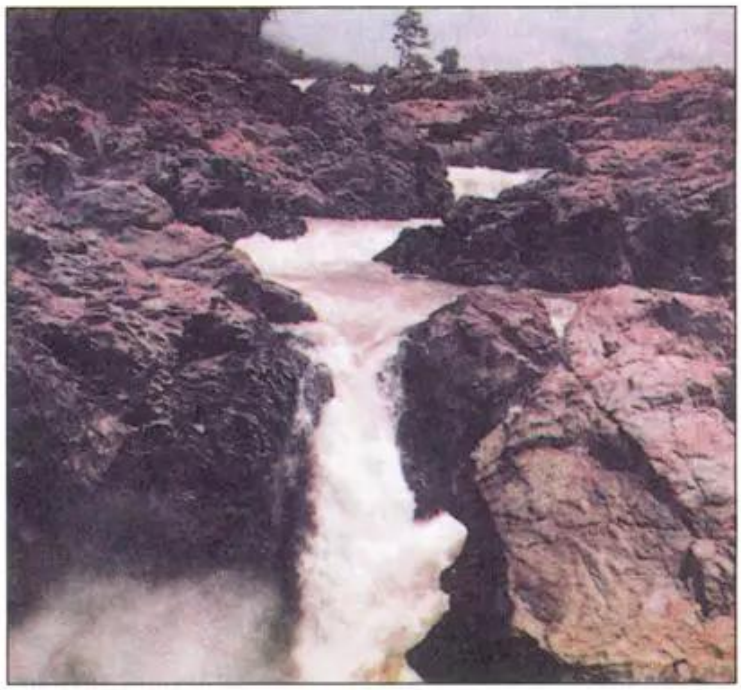

4

Kể tên một số con sông hoặc hồ mà bạn biết.

Bề mặt lục địa có chỗ nhô cao (đồi, núi), có chỗ bằng phẳng (đồng bằng, cao nguyên), có những dòng nước chảy (sông, suối) và những nơi chứa nước (ao, hồ),...