Phép cộng

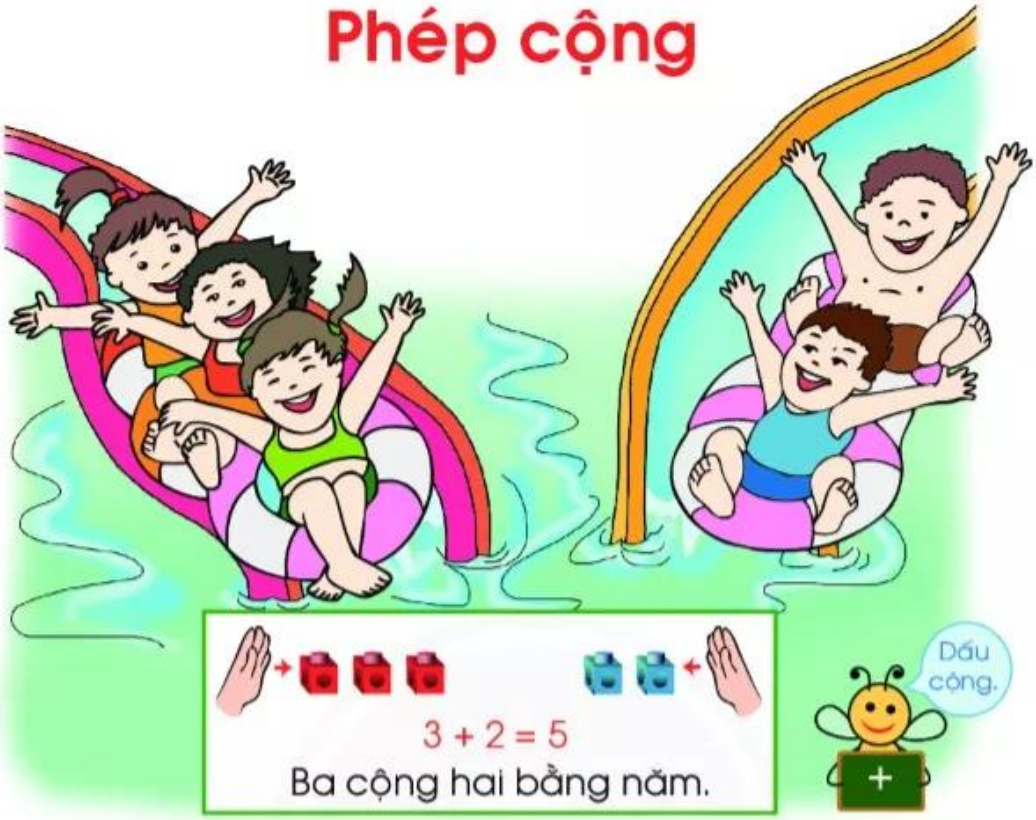

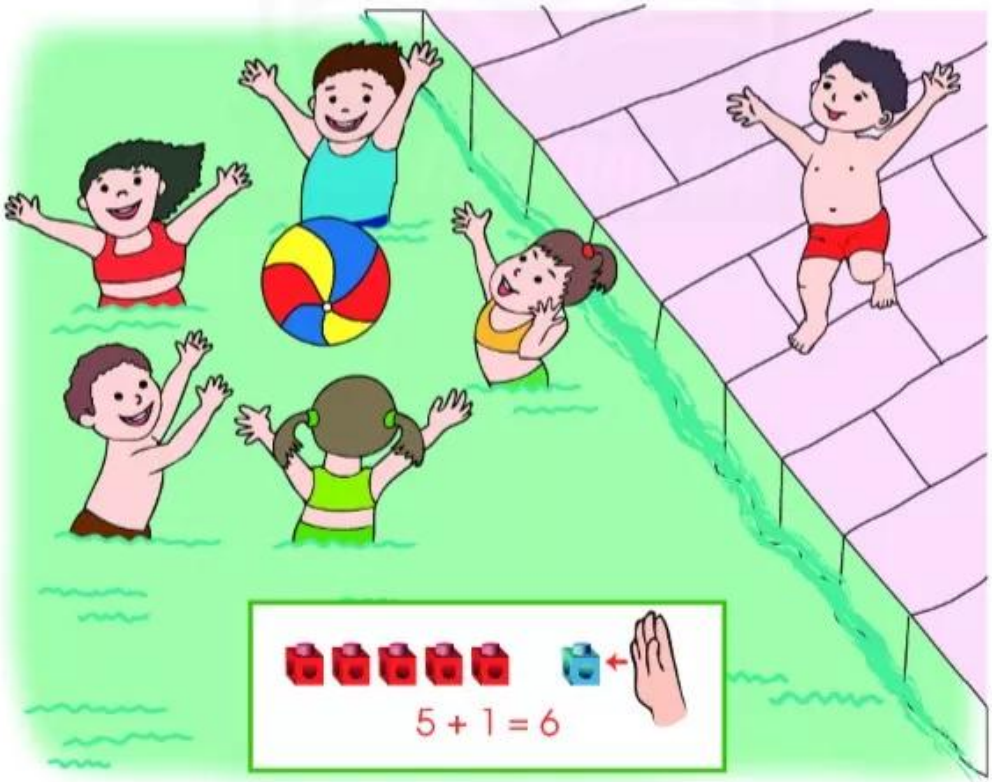

Xem tranh và làm theo mẫu.

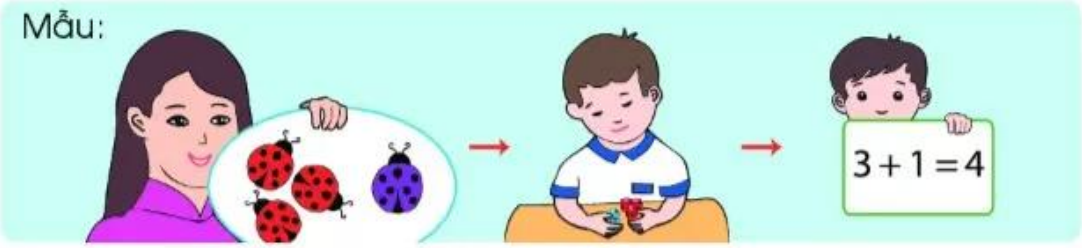

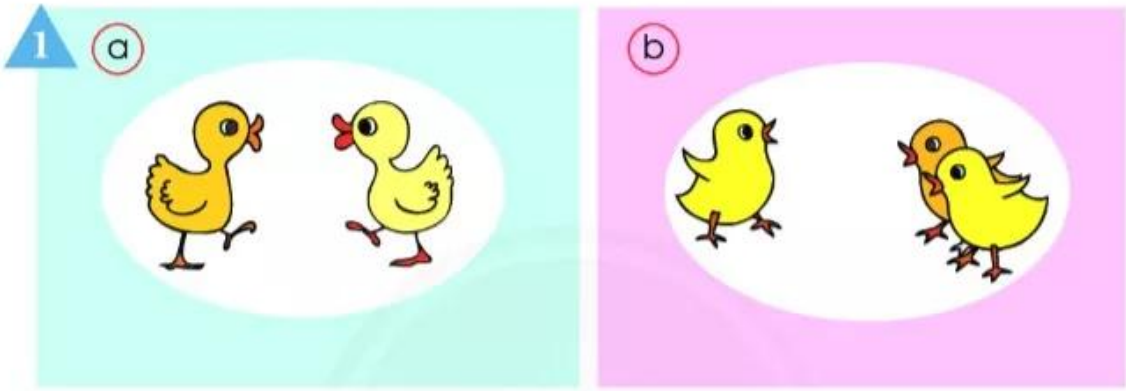

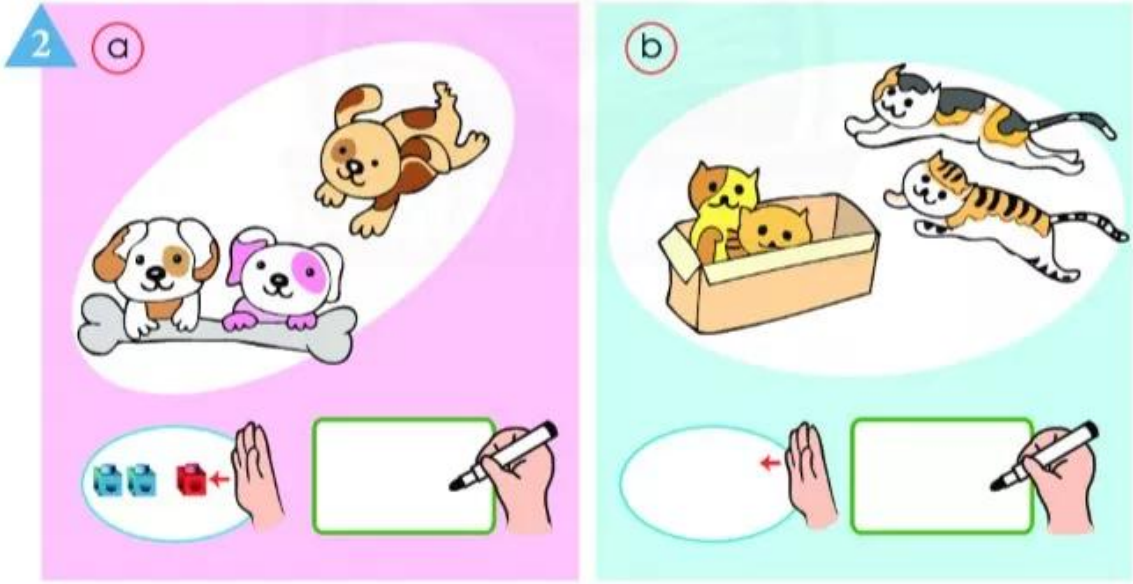

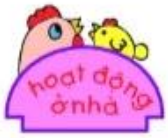

Em tập nói về phép cộng, ví dụ:

- Nhà có 2 nữ và 1 nam, có tất cả 3 người: 2 + 1 = 3.
- Có 3 cái chén, lấy thêm 2 cái chén, có tất cả 5 cái chén: 3 + 2 = 5.