ÔN TẬP HỌC KÌ 1

1

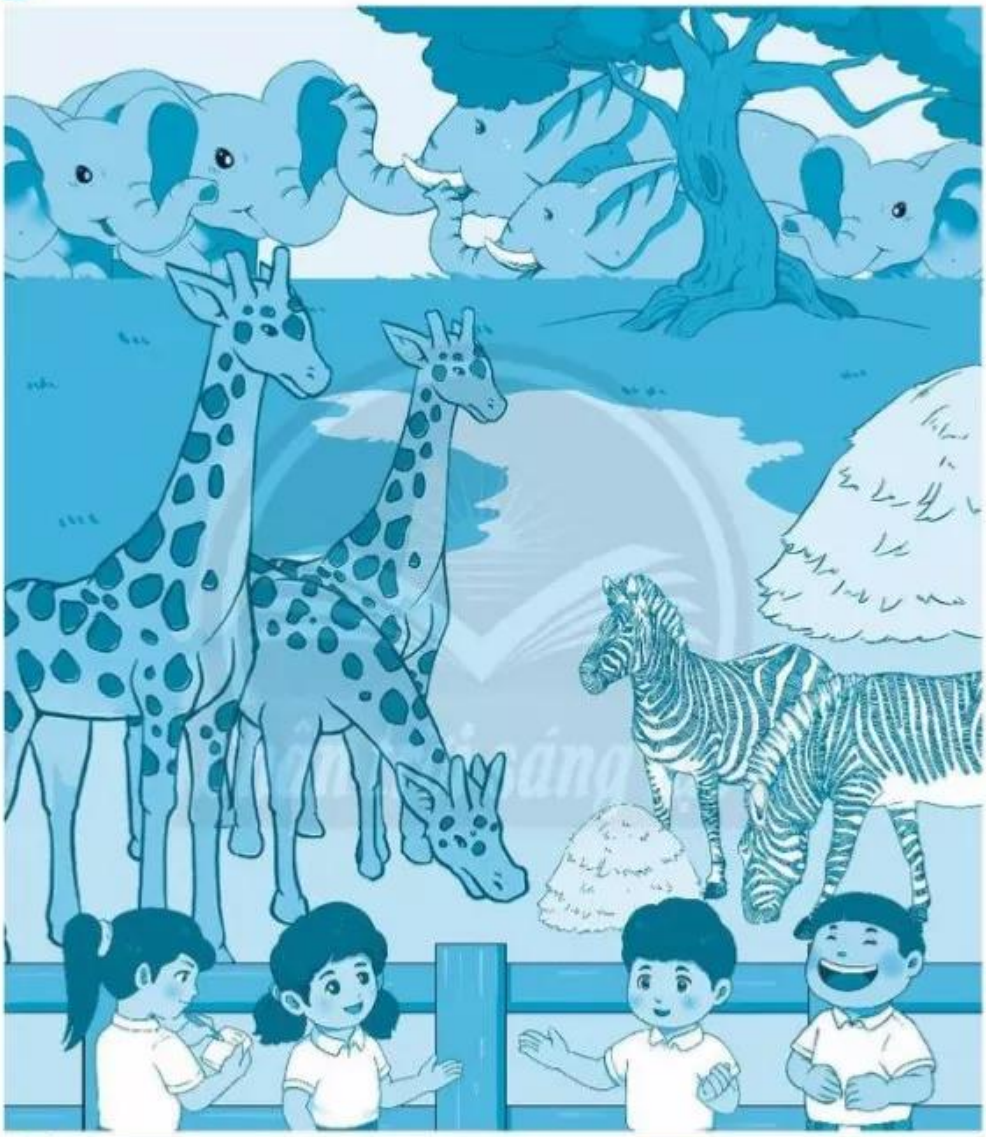

Xem tranh, viết số.

a)

Số bạn	Số ngựa vằn	Số hươu cao cổ	Số voi
.....	.....	.....	.....

b)

Có . . . con ngựa vằn

và . . . con hươu cao cổ.

Có tất cả . . . con ngựa vằn và hươu cao cổ.

Có tất cả . . . con ngựa vằn và hươu cao cổ.

Trong đó có . . . con ngựa vằn,

còn lại . . . con hươu cao cổ.

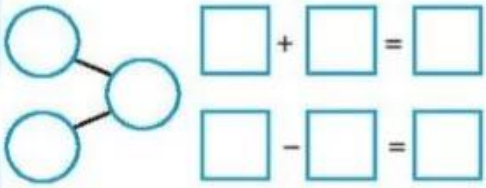

c)

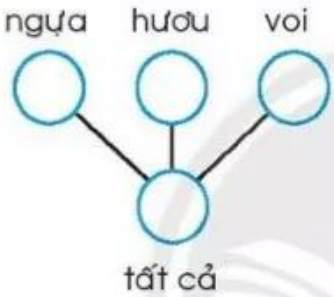

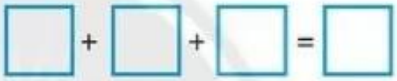

2 Chọn số phù hợp rồi nối (theo mẫu).

a)

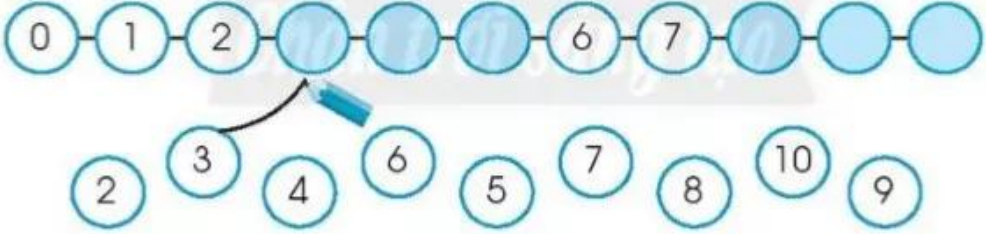

b)

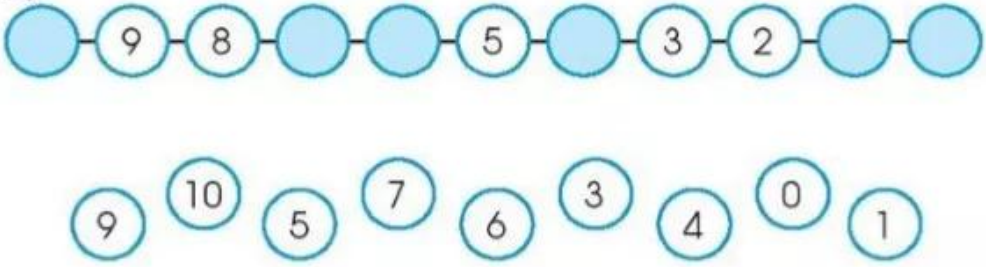

3 Số?

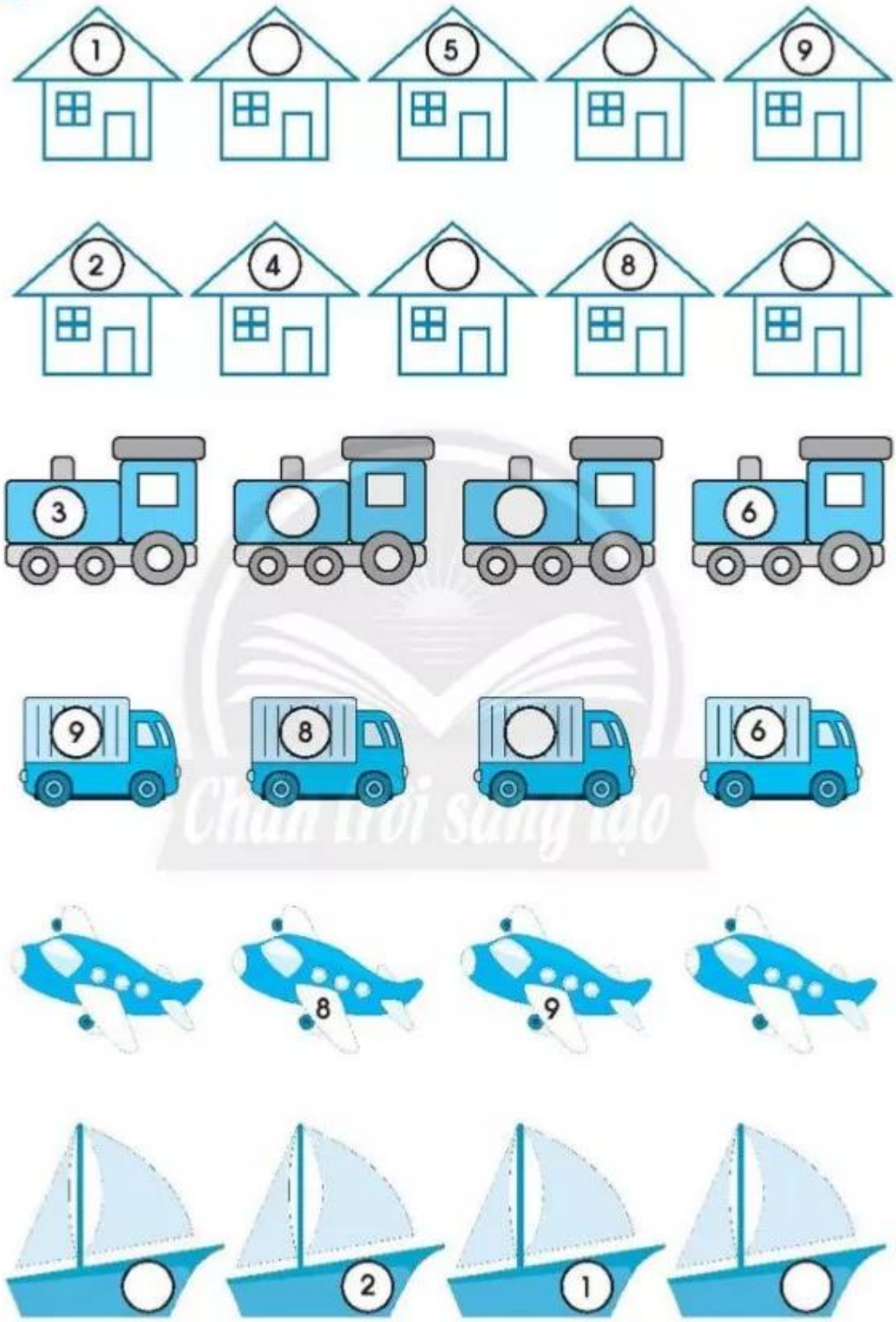

4

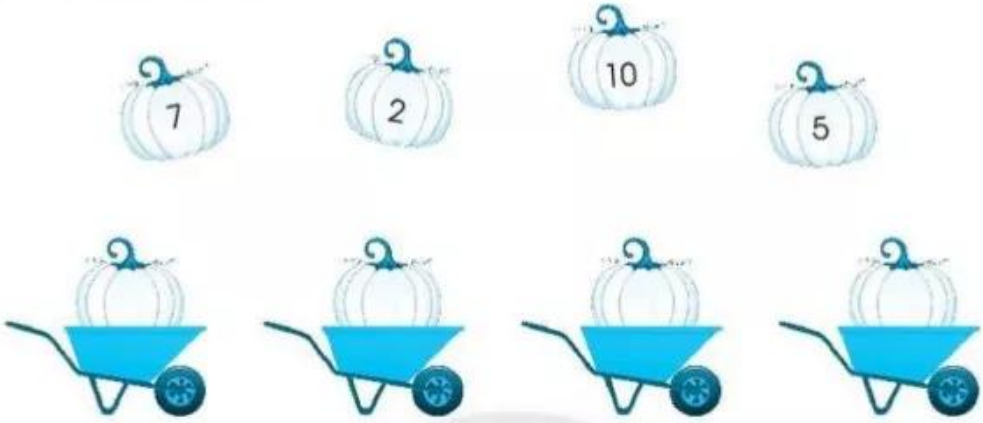

Viết các số theo thứ tự:

a)

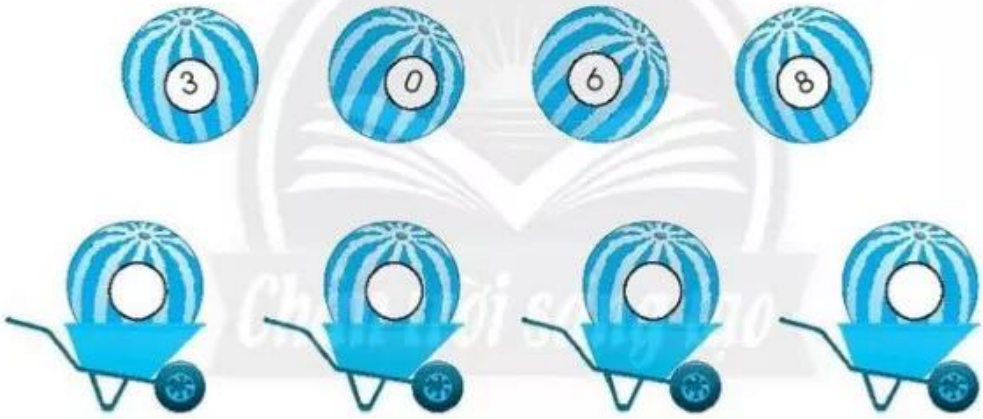

Từ bé đến lớn.

b) Từ lớn đến bé.

5

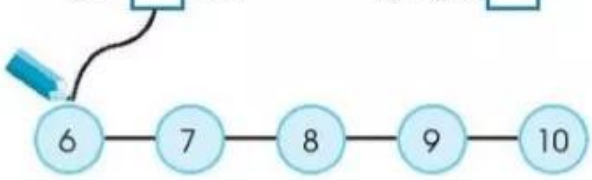

Nối (theo mẫu).

2 + ☐ = 8 10 – 2 < ☐

7 < ☐ < 10

6

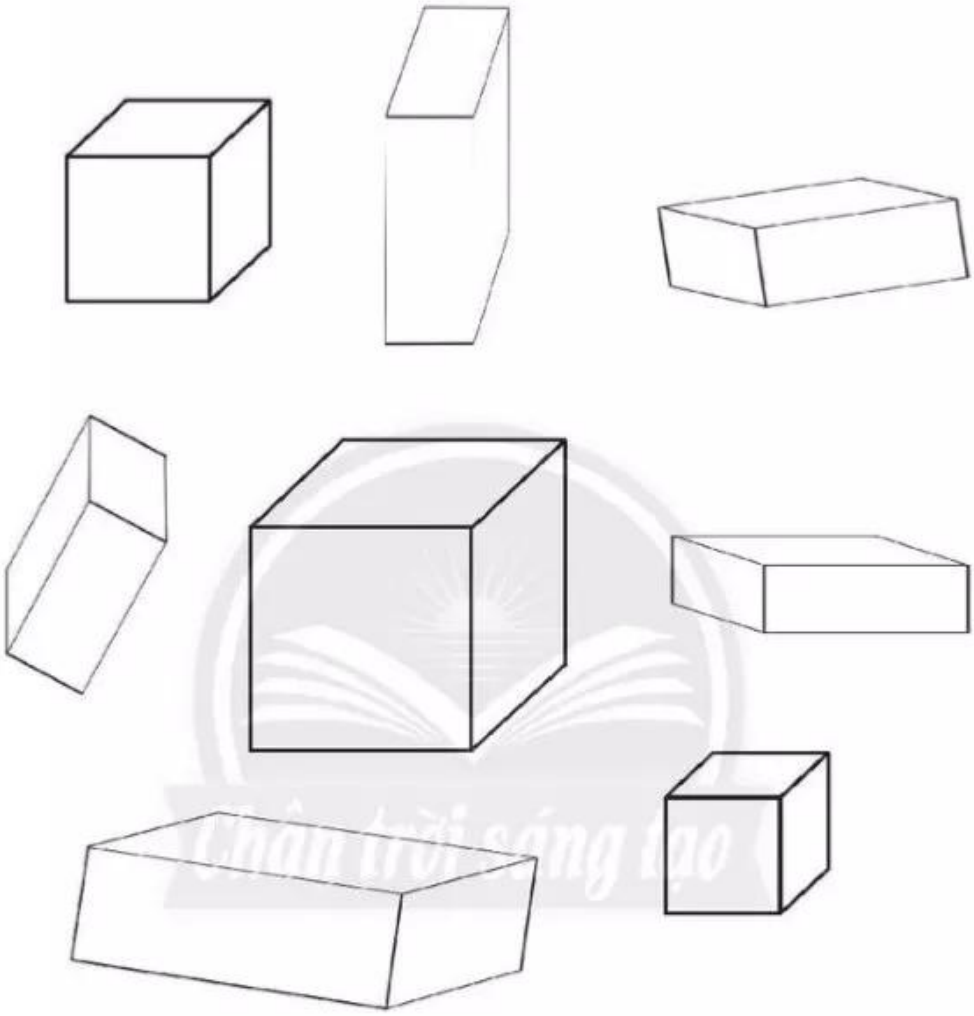

a) Tô màu các khối lập phương.

b) Số?

Có tất cả . . . hình khối,

trong đó có . . . khối lập phương,

còn lại . . . khối hộp chữ nhật.

. . . – . . . = . . .

7 Xem tranh, viết một phép tính thích hợp.

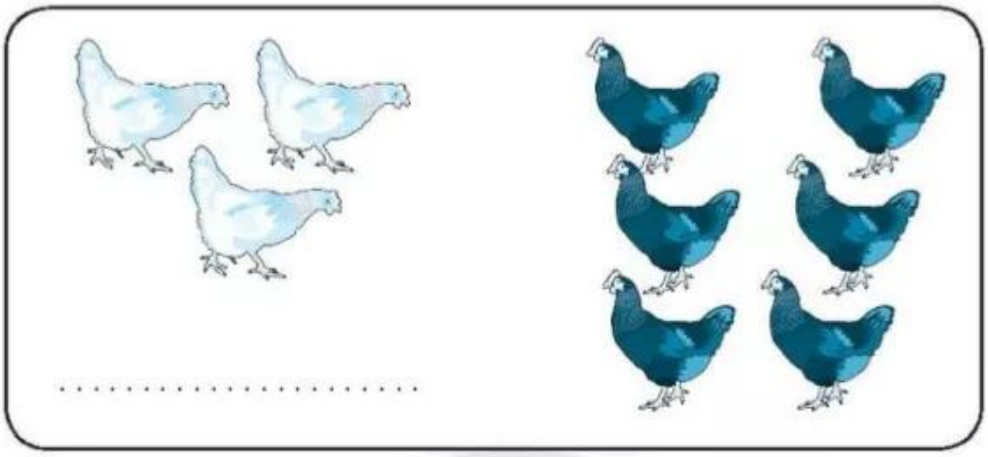

. . . . . .

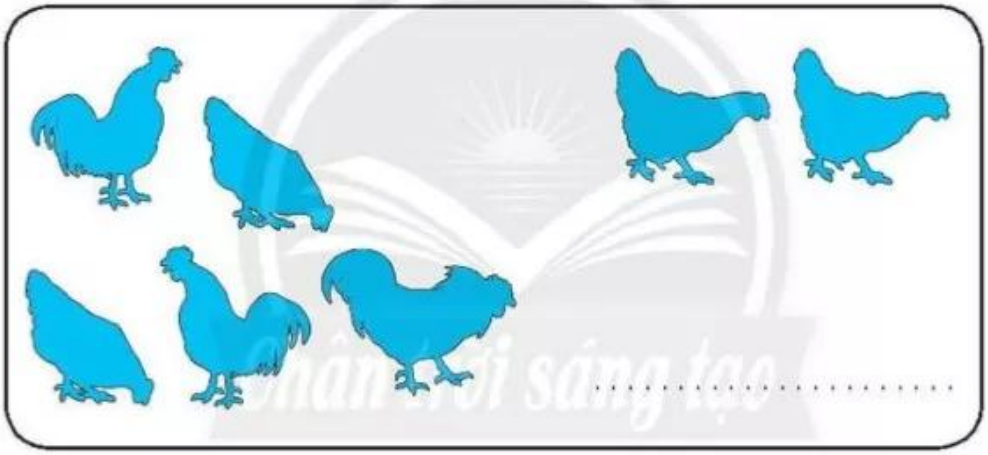

. . . . . .

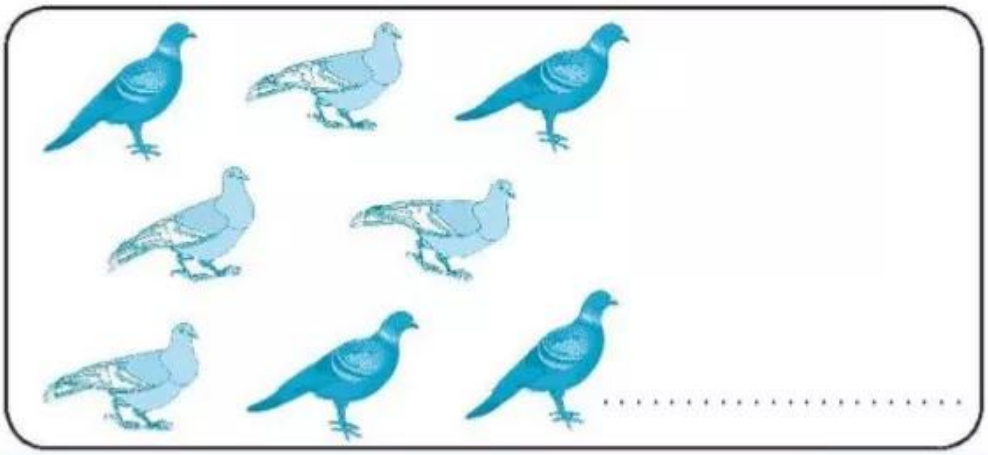

. . . . . .

8

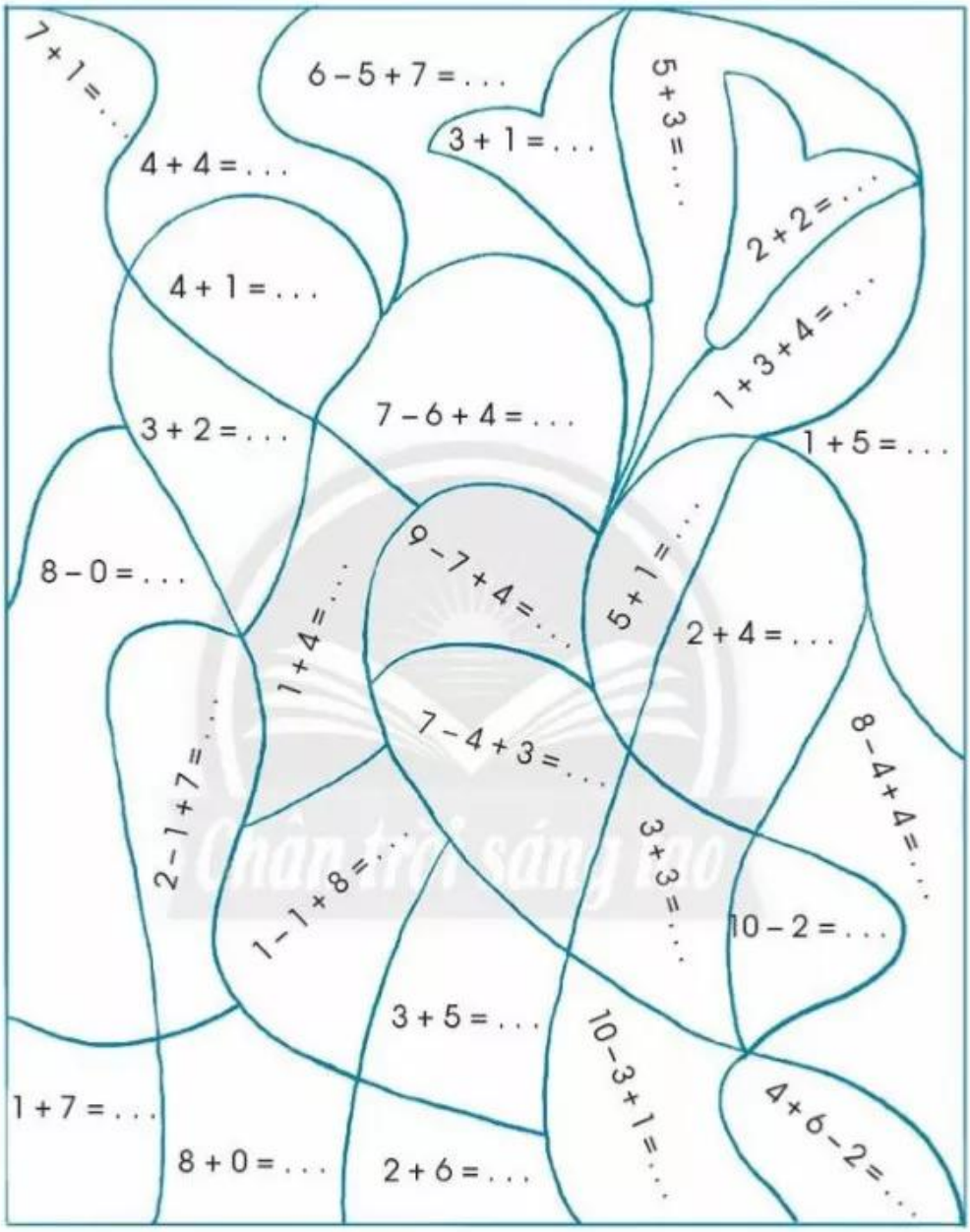

a) Tính nhẩm.

b) Tô màu theo kết quả.

4	Đỏ	**5**	Xanh lá cây
6	Cam	**8**	Xanh dương

9 Số?

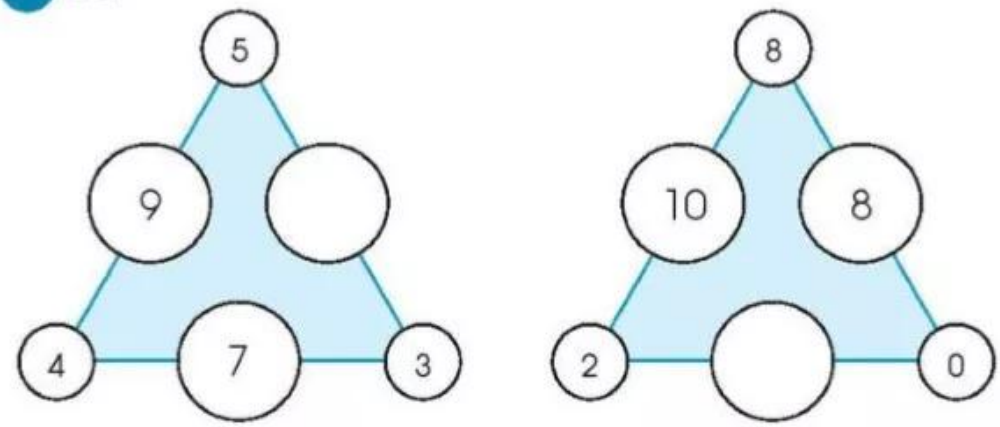

10

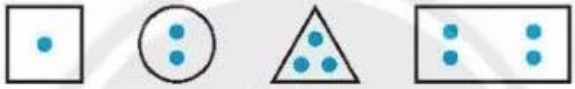

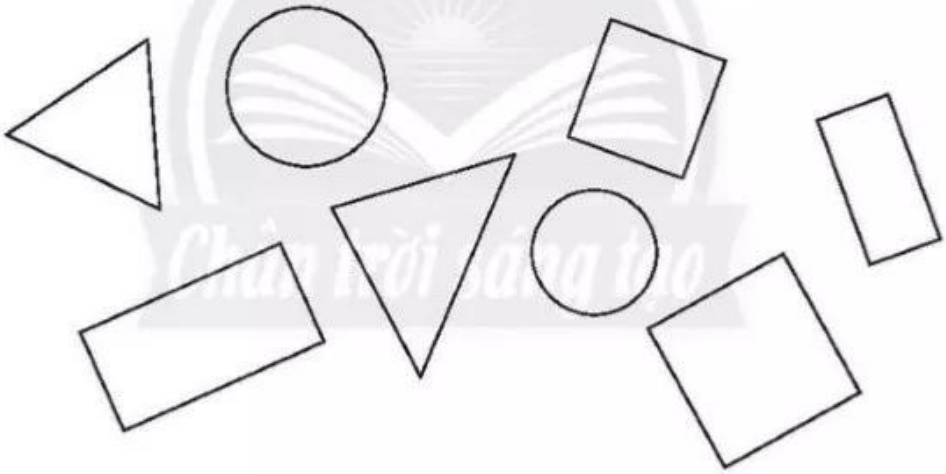

Vẽ chấm tròn (theo mẫu).

Mẫu:

11 Tô màu tiếp.

a)

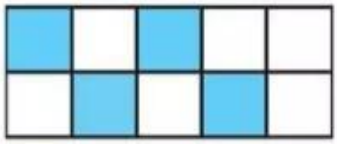

b)

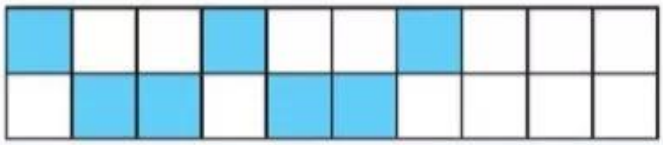